Nombre _____ Fecha _____

Midiendo el área

Participar – Clave de respuestas

Usa tus cuadrados de colores para encontrar el área de cada rectángulo. Escribe el área al lado de cada rectángulo.

1.

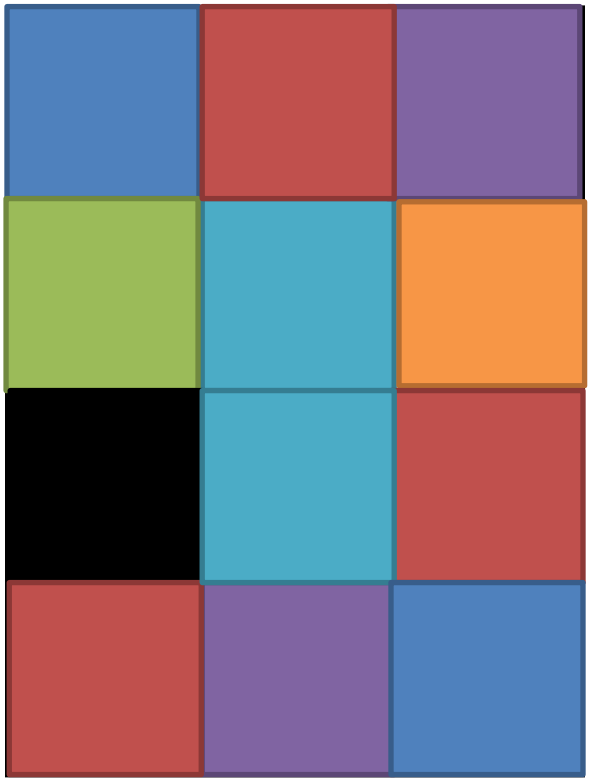

___12___ cuadrados

2.

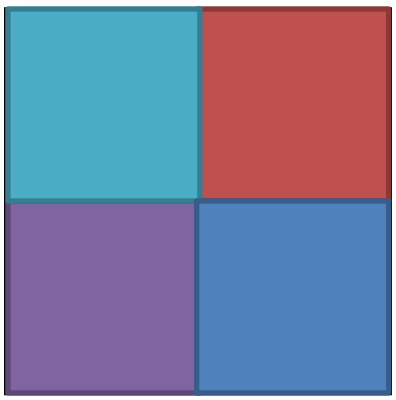

___4___ cuadrados

© Cosenza & Associates, LLC. All rights reserved.

Nombre _____ Fecha _____

3.

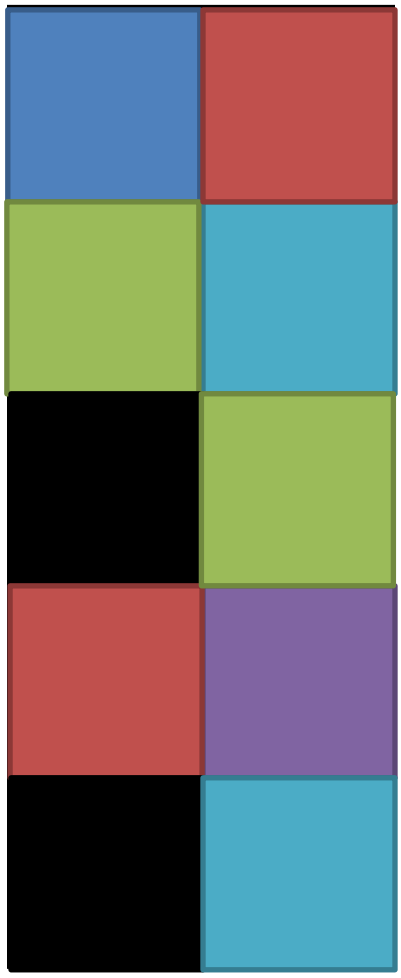

___10___ cuadrados

4.

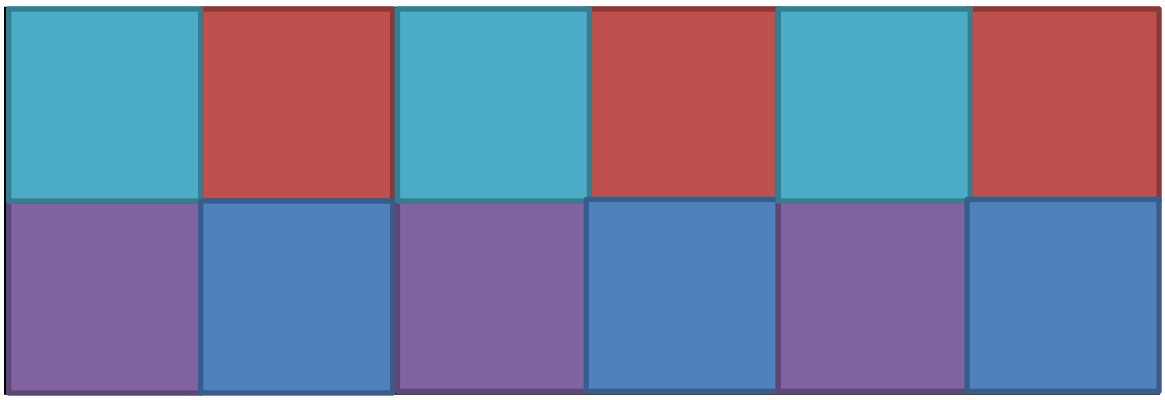

___12___ cuadrados

© Cosenza & Associates, LLC. All rights reserved.